Beispielaufgabe

Rasterbilder

Auftrag 1:
Betrachte die Bilder. Übermale die karierten Felder (Häuschen) mit der vorherrschenden Farbe aus.

Original

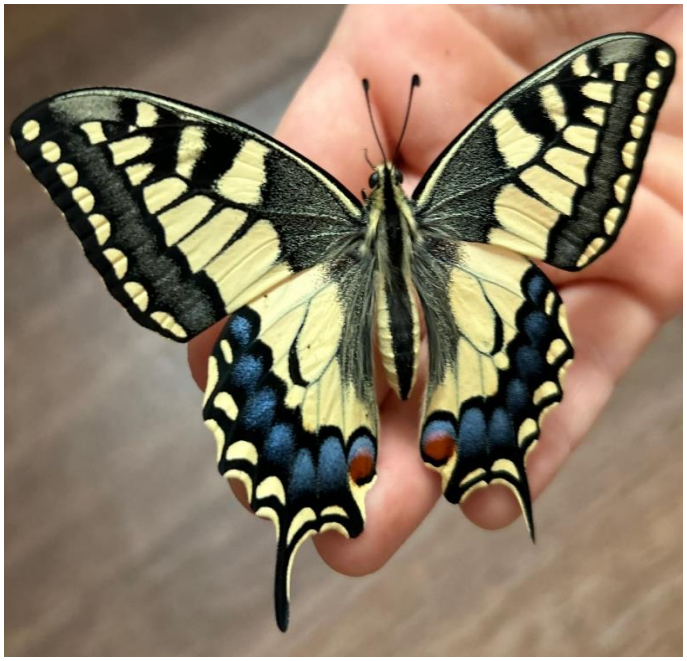

Raster 9x9: 81 Pixel

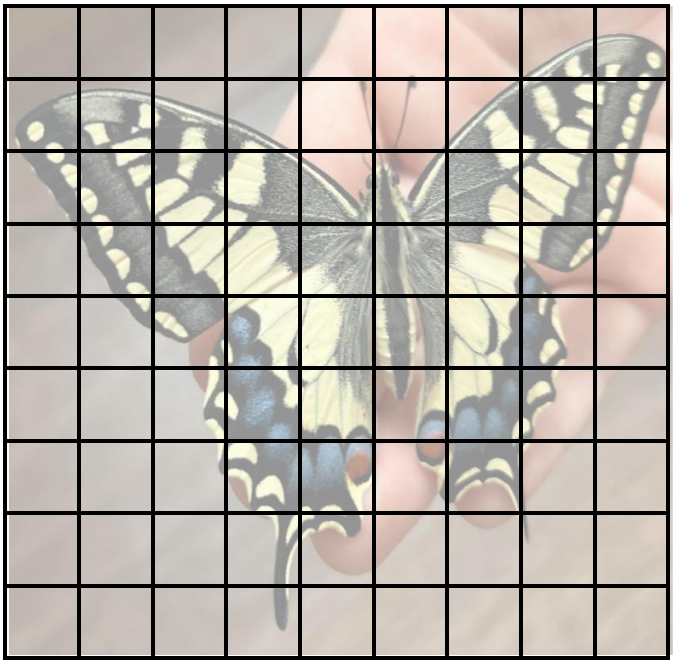

Raster 3x3: 9 Pixel

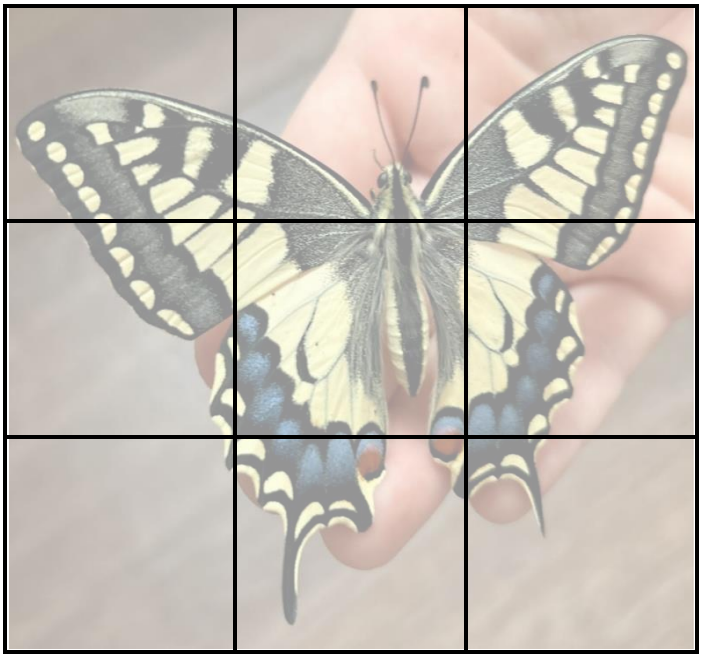

Raster 15x15: 225 Pixel

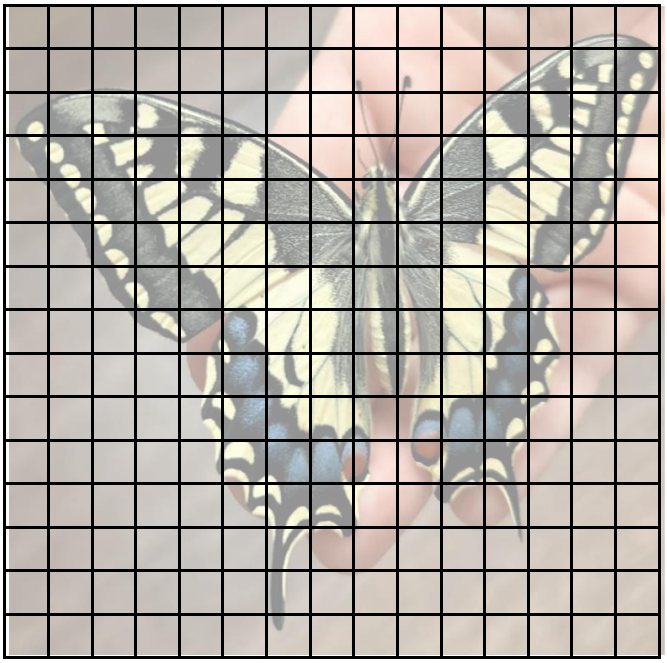

Auftrag 2:
Betrachte die entstanden Rasterbilder. Was fällt dir auf? Was hast du nun über die Auflösung von Bildern (Pixelanzahl) gelernt?

© Lehrmittelverlag St.Gallen